Step1-4の準備

図１のような立体がある。また、この立体の平面図は図２のようになる。
次の手順で、X-X’断面図（芯線と躯体）を描くこと。
縮尺は１/５０とする。寸法もいれること（単位は mm とする）。

① X-X’断面図の高さの基準線を描く。
② 壁の芯線を描く。
③ 躯体を描く。

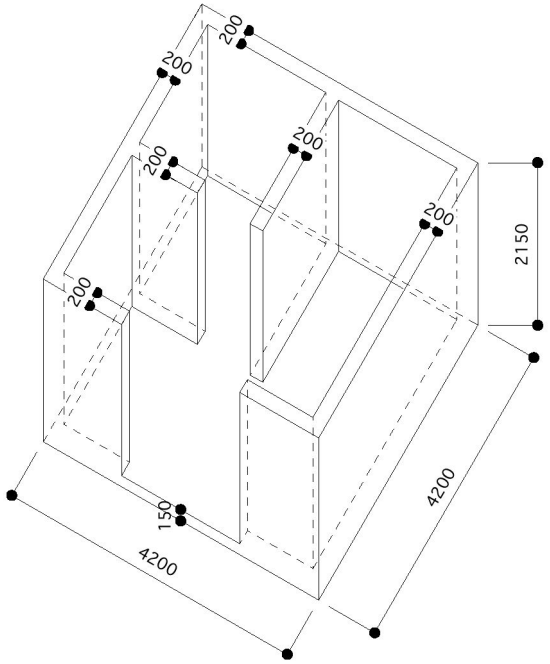

アクソメ図　S=1:100

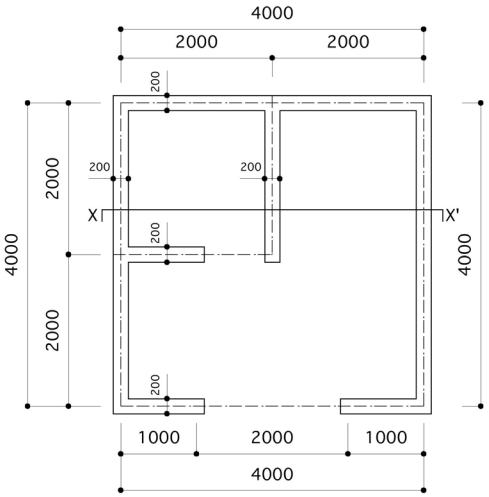

平面図　S=1:100

Step1-4の準備　解答例

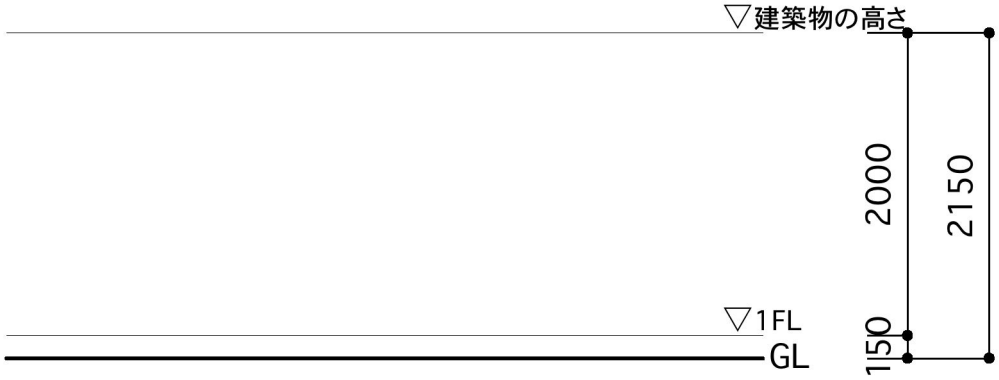

①　X-X’ 断面図の高さの基準線を描く。

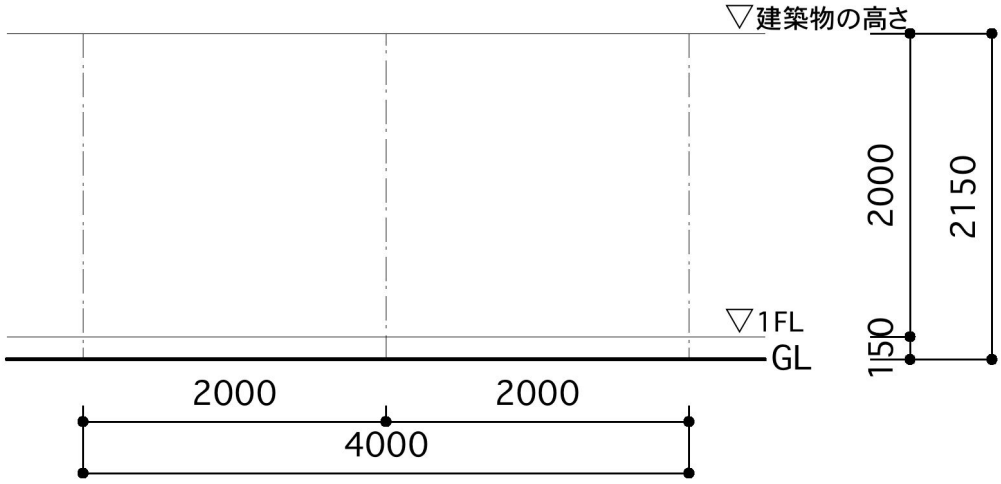

②　壁の芯線を描く。

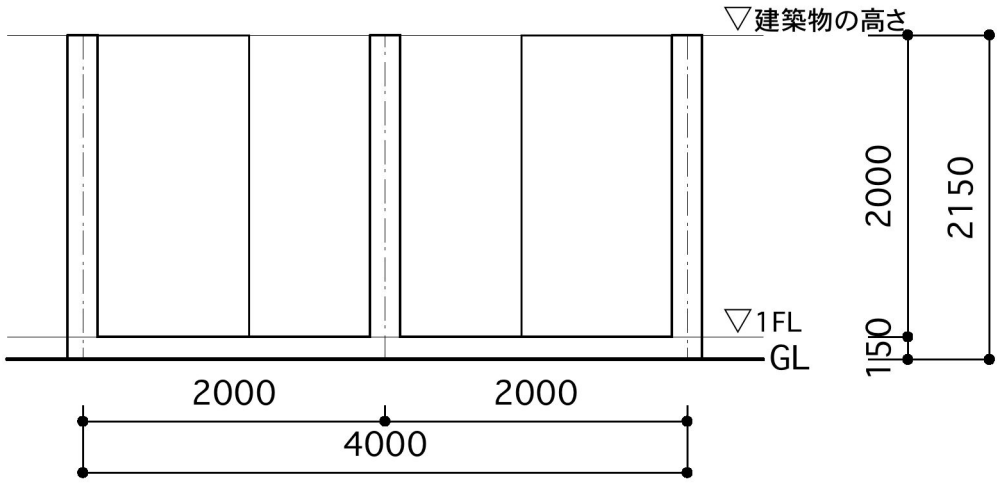

③　躯体を描く。